CHÀO MỪNG CÁC EM ĐẾN VỚI TIẾT

TOÁN LỚP 1B

Giáo viên: Phạm Mai Ly

Bài 3

NHIỀU HƠN, ÍT HƠN, BẰNG NHAU

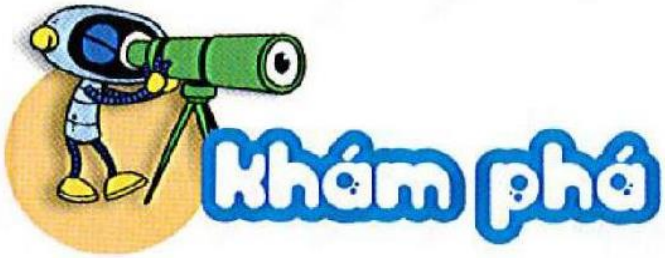

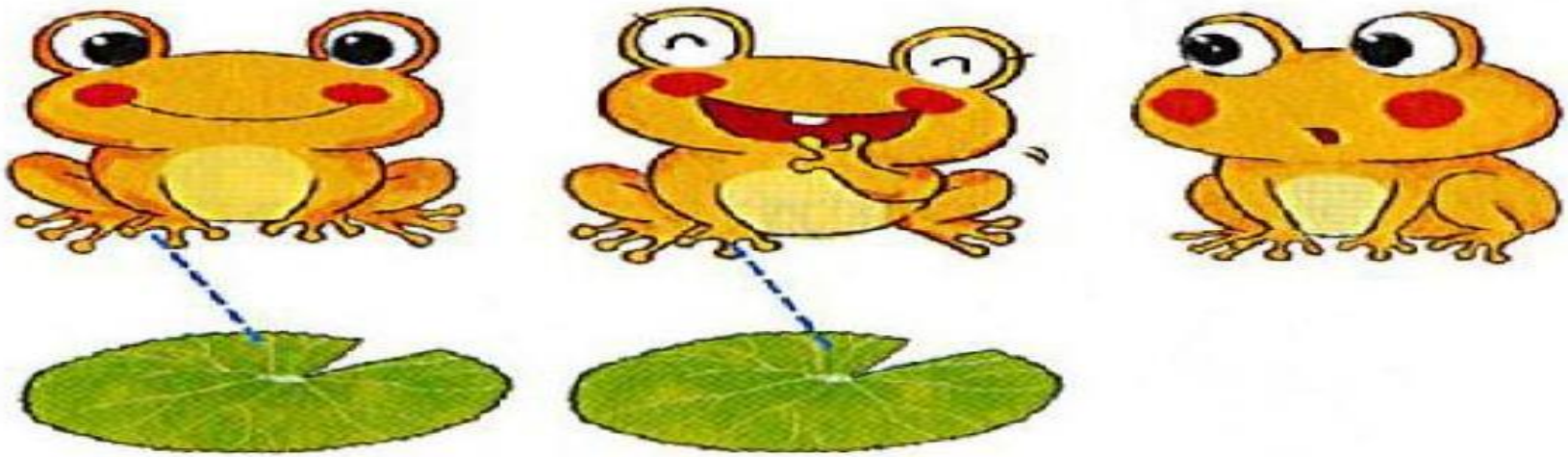

Số lá ít hơn số ếch.

Số ếch nhiều hơn số lá.

Khám phá

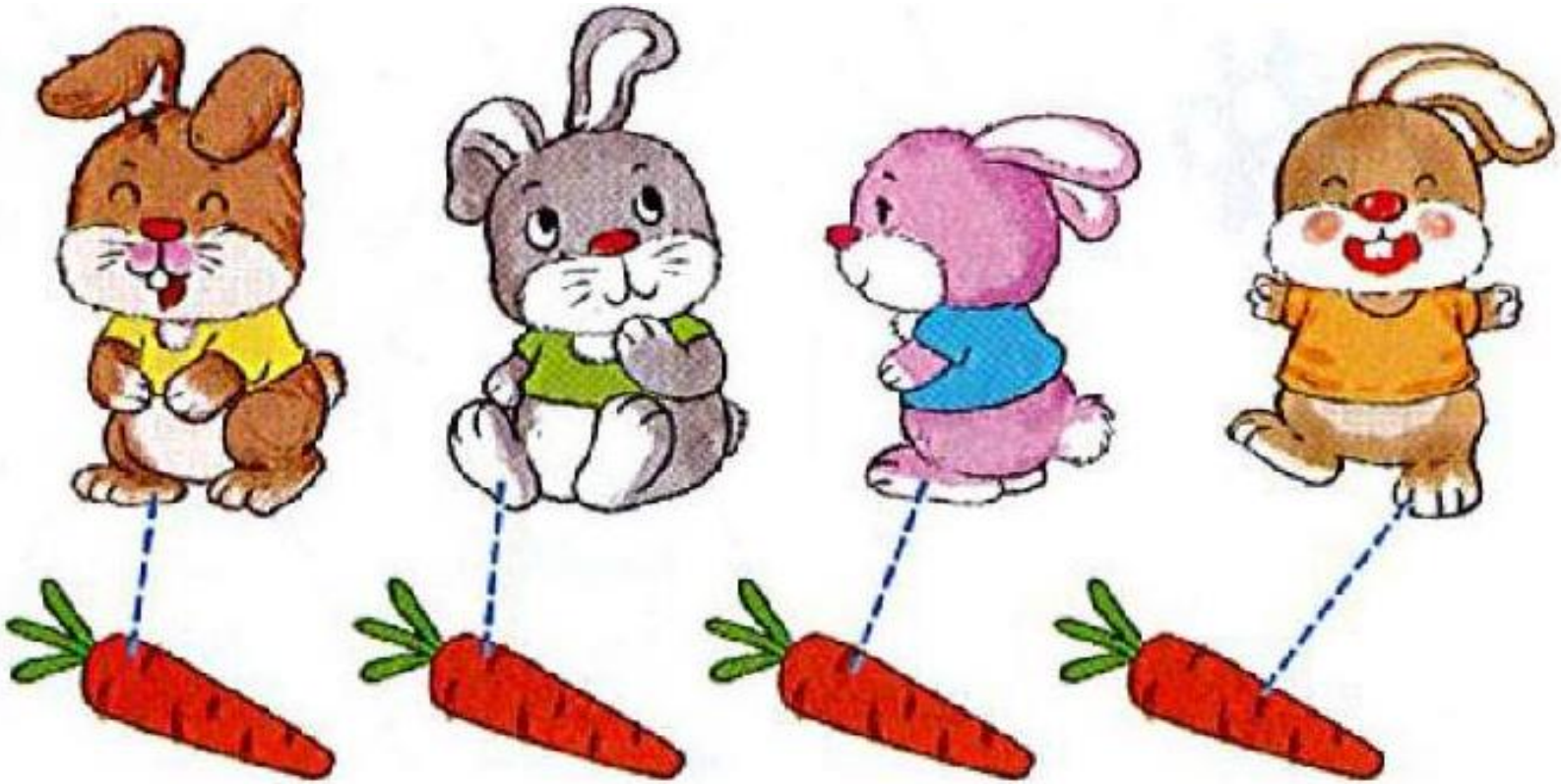

Số thỏ bằng số cà rốt.

hoạt động

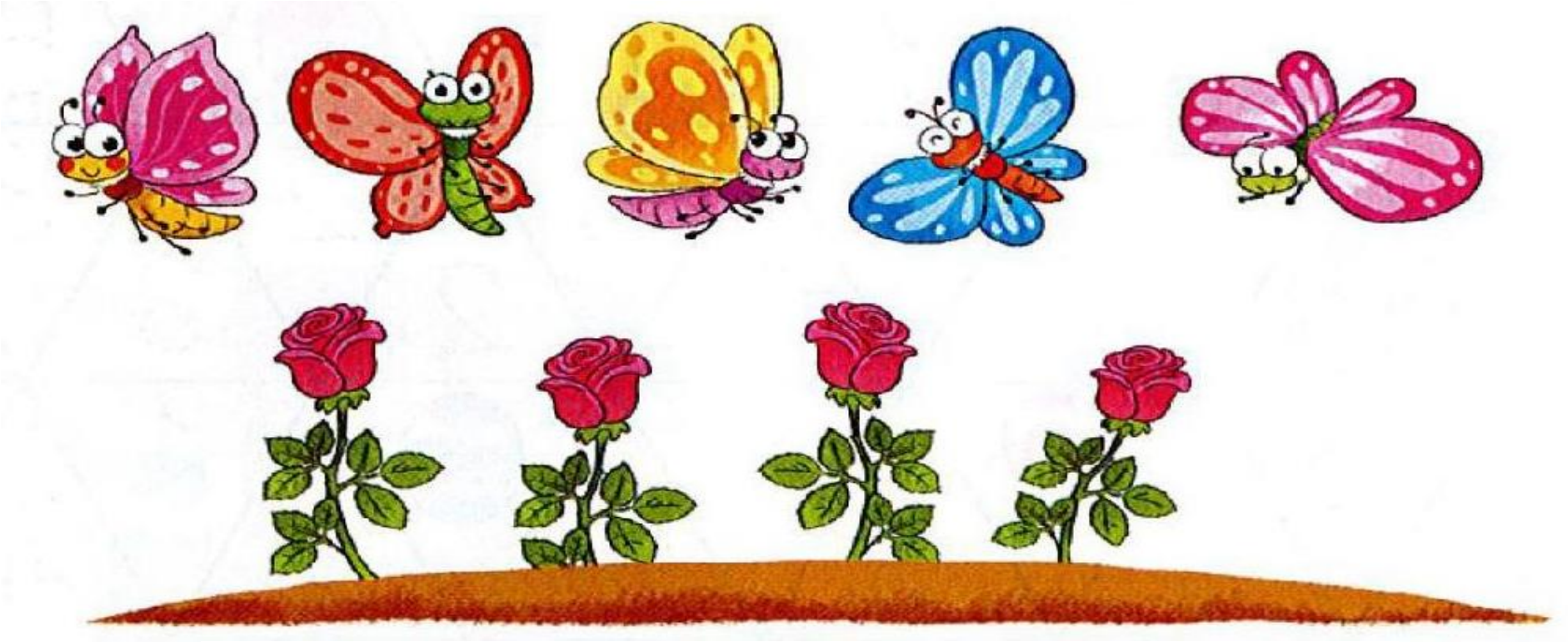

1 Số bướm nhiều hơn hay số hoa nhiều hơn ?

Số bướm nhiều hơn.

2 Câu nào đúng ?

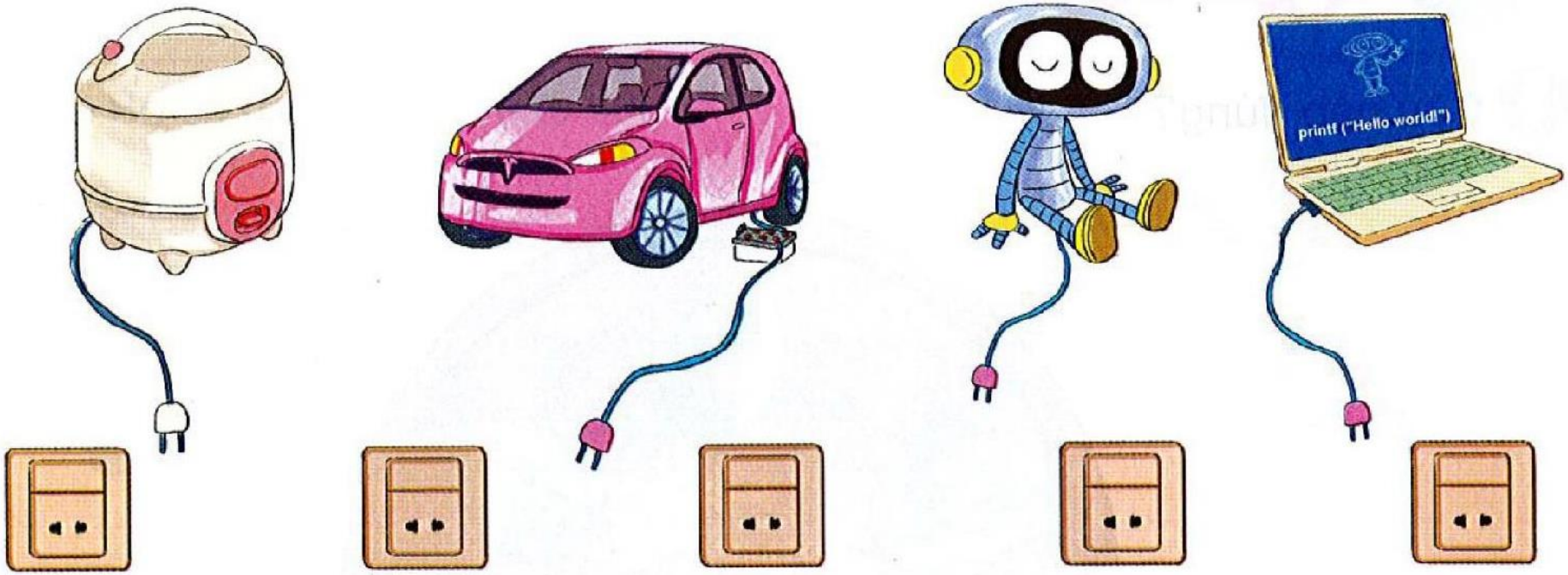

a. Số ổ cắm nhiều hơn số đồ vật.

b. Số đồ vật nhiều hơn số ổ cắm.

3 Câu nào đúng ?

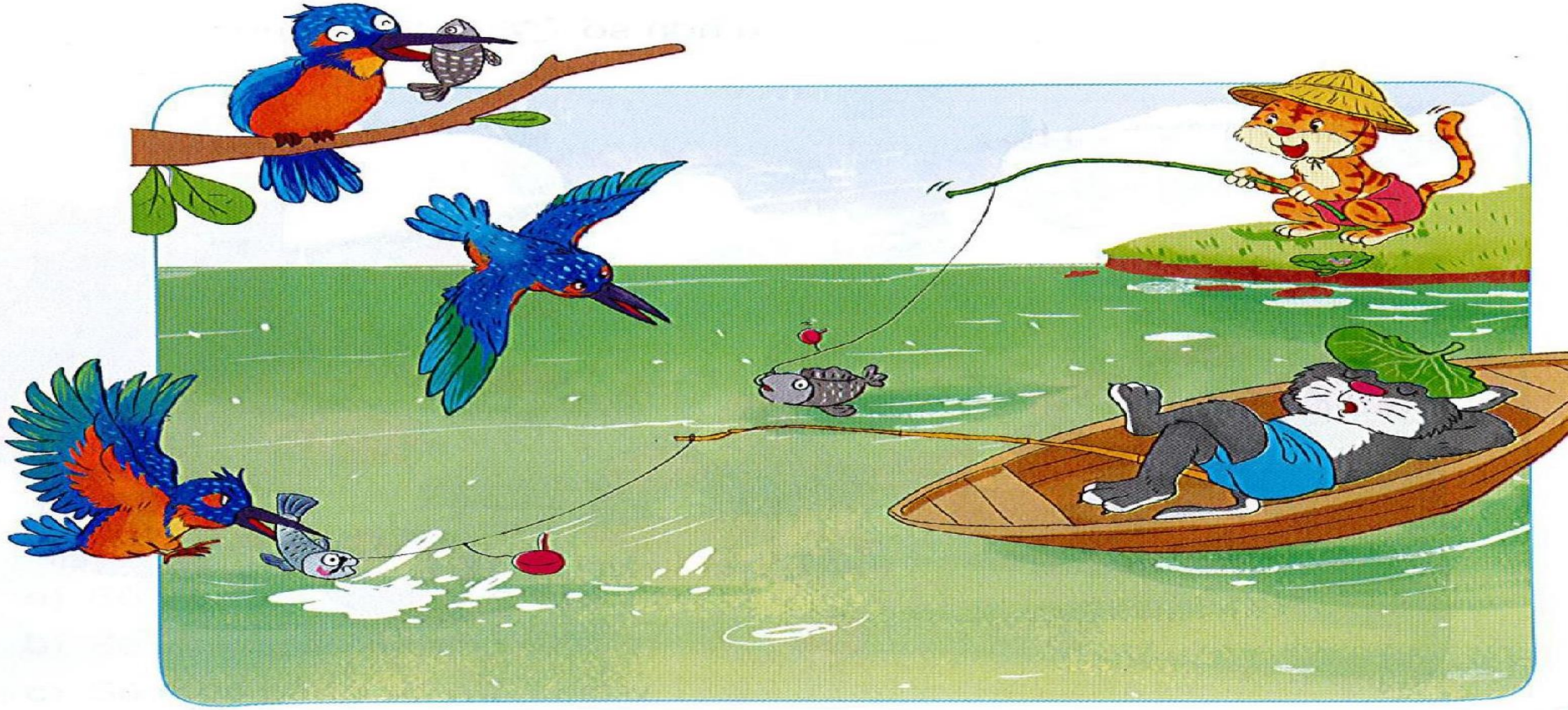

a. Số chim nhiều hơn số cá.

b. Số chim bằng số cá.

c. Số cá ít hơn số mèo.

luyện tập

1 Câu nào đúng ?

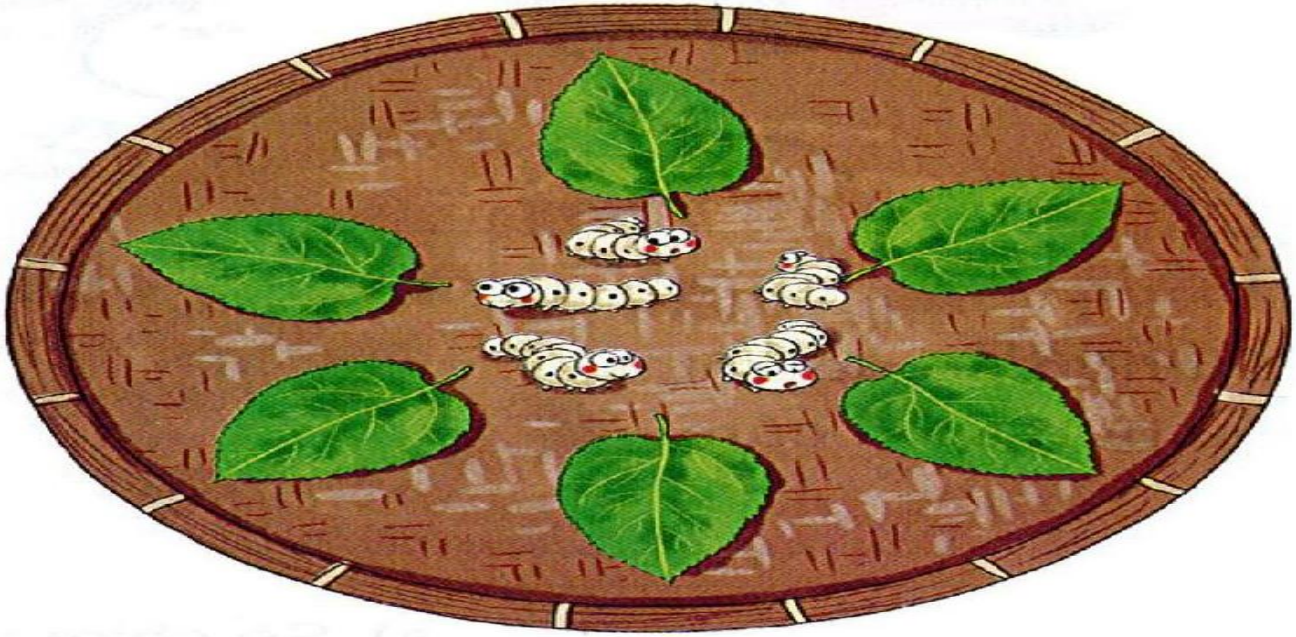

a. Số 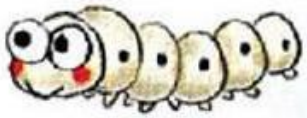 nhiều hơn số 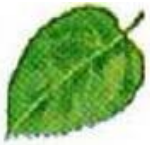

b. Số 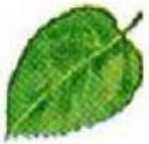 nhiều hơn số 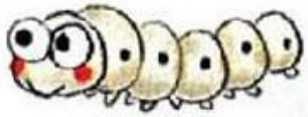

2

Số nấm nhiều hơn hay số nhím nhiều hơn?

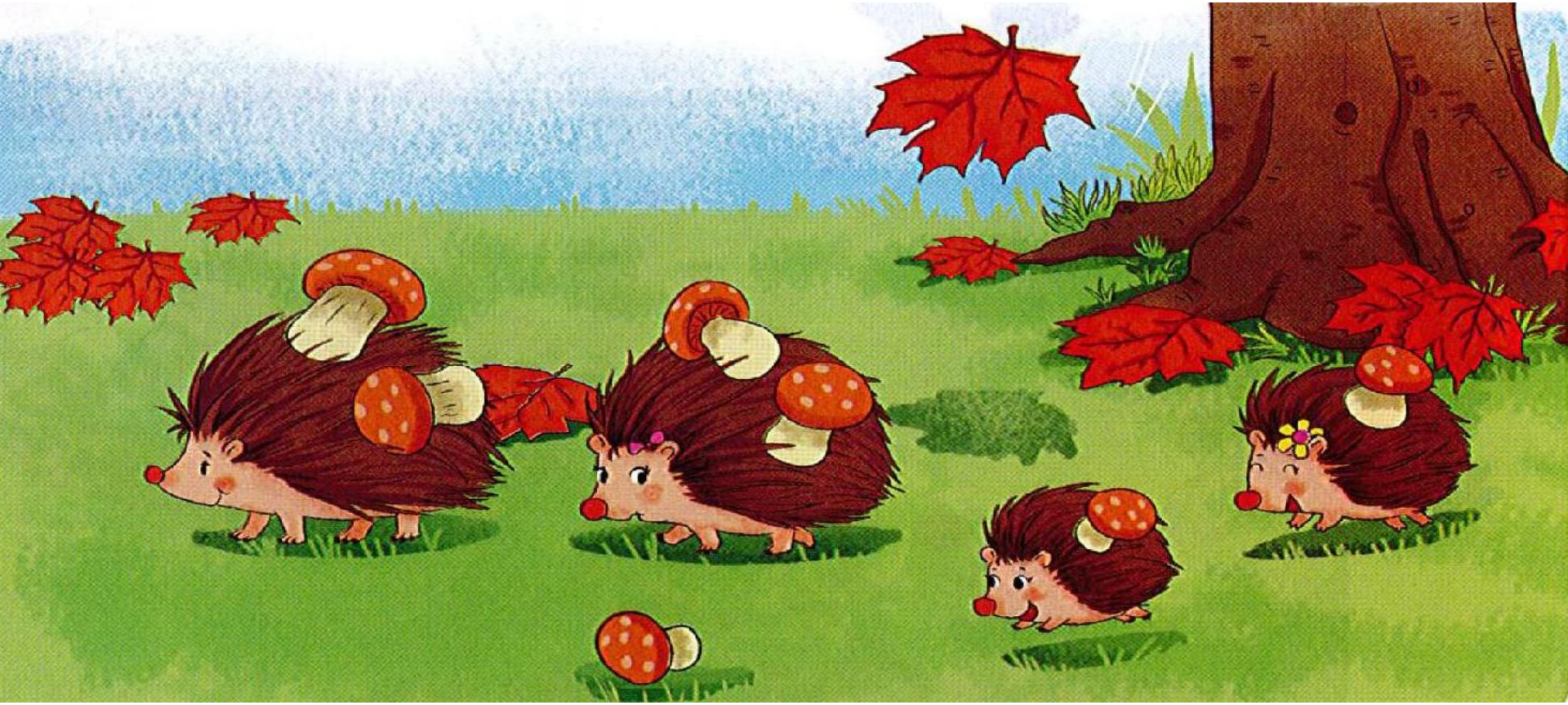

Số nấm nhiều hơn.

3 Chọn câu trả lời đúng:
Cho thêm cà rốt để:

a)

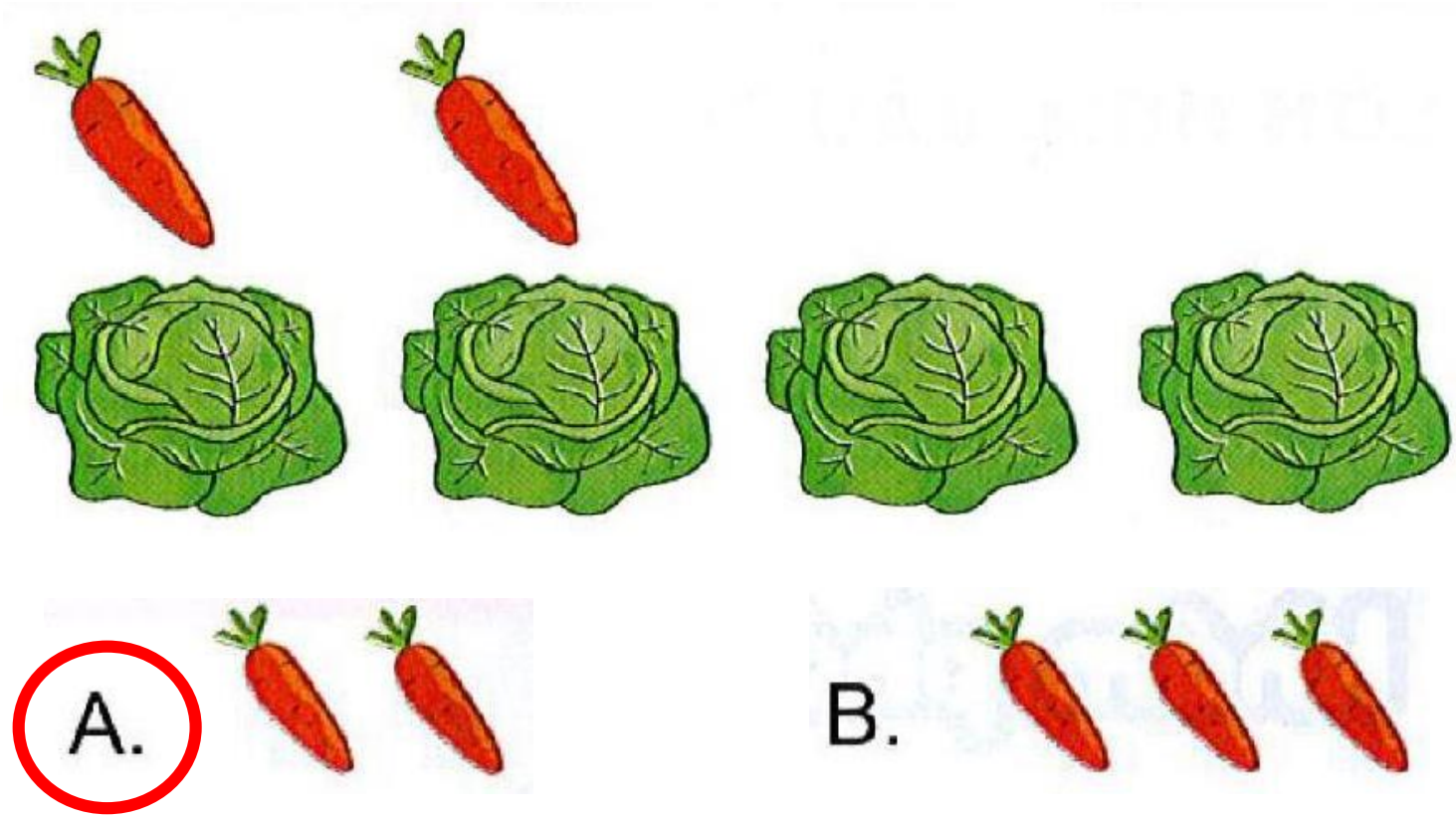

Số cà rốt bằng số bắp cải

b)

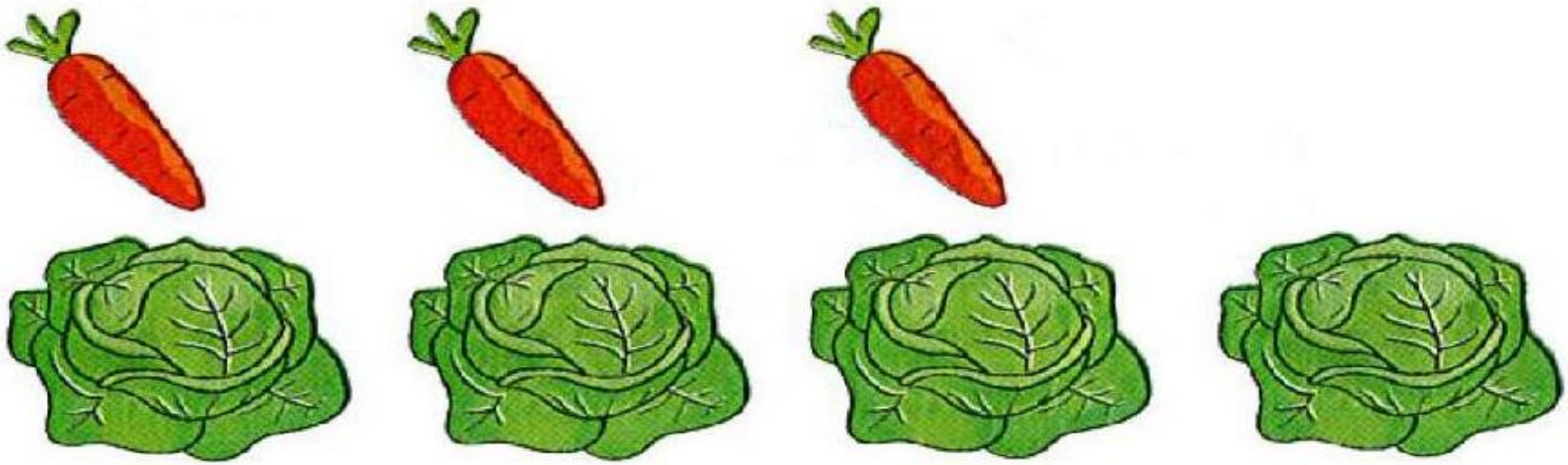

Số cà rốt nhiều hơn số bắp cải

A. 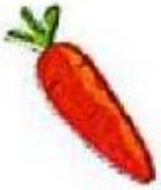

B. 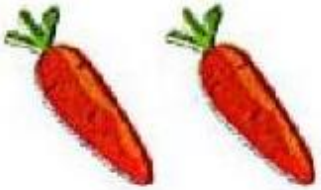

4 Câu nào đúng ?

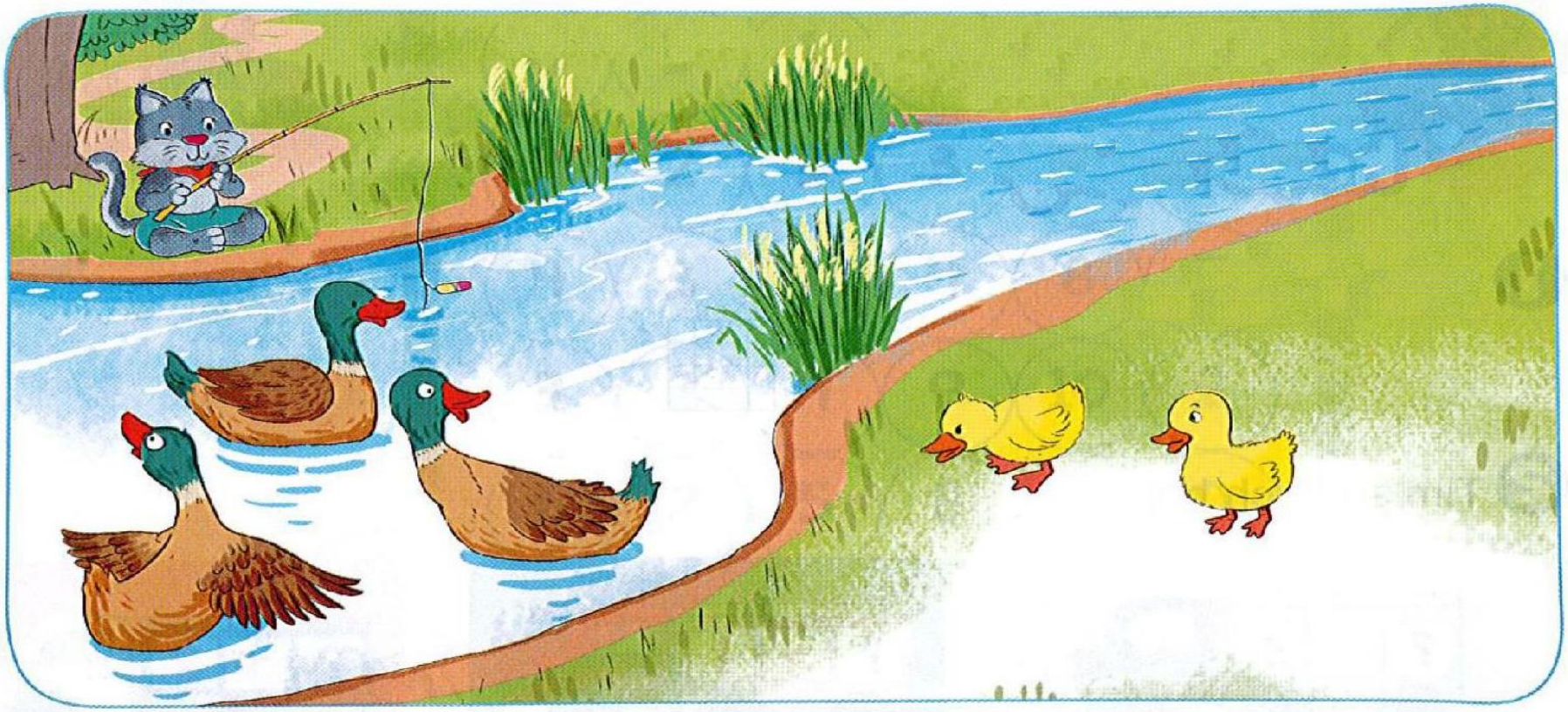

a. Số vịt dưới nước nhiều hơn số vịt trên bờ.

b. Số vịt trên bờ ít hơn số mèo.

c. Số mèo bằng số vịt.

Củng cố - Dặn dò

- Nhận xét tiết học

- Chuẩn bị bài sau: