Bài 5

MẤY VÀ MẤY

(Tiết 1)

Thứ Ba ngày 8 tháng 10 năm 2024

Môn: Toán

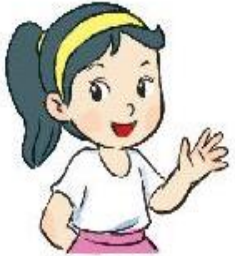

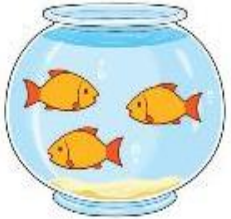

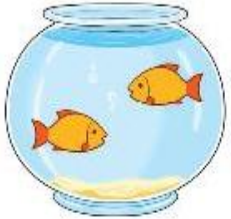

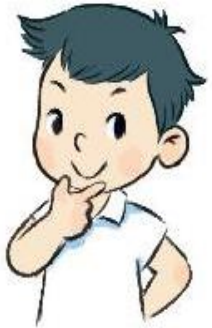

Đếm số cá ở mỗi bể và ở cả hai bể.

Mai có: ☐ 🐟

☐ 🐟 và ☐ 🐟 được ☐ 🐟

Nam có: ☐ 🐟

hoạt động

1 Số ?

a)

2 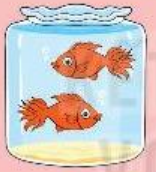 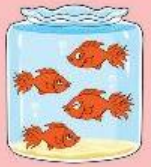 4

2 và 4 được 6

b)

3 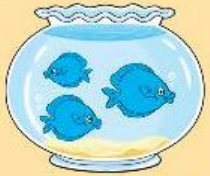 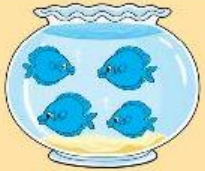 4

3 và 4 được 7

c)

5 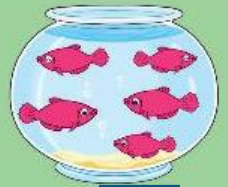 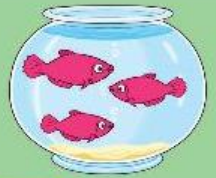 3

5 và 3 được 8

KẾT NỐI TRI THỨC VỚI CUỘC SỐNG

hoạt động

2 Số ?

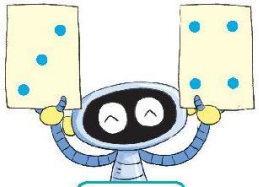

7

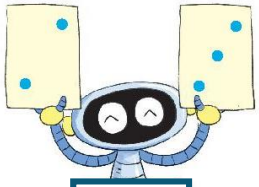

5

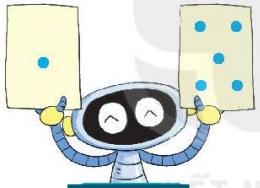

6

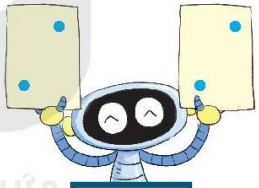

4

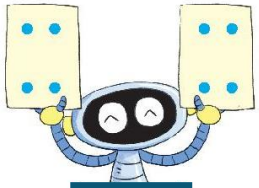

8

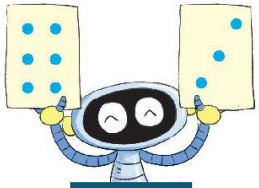

9

KẾT NỐI TRI THỨC
VỚI CUỘC SỐNG

Bài 5

MẤY VÀ MẤY

(Tiết 2)

Đếm cá theo màu sắc

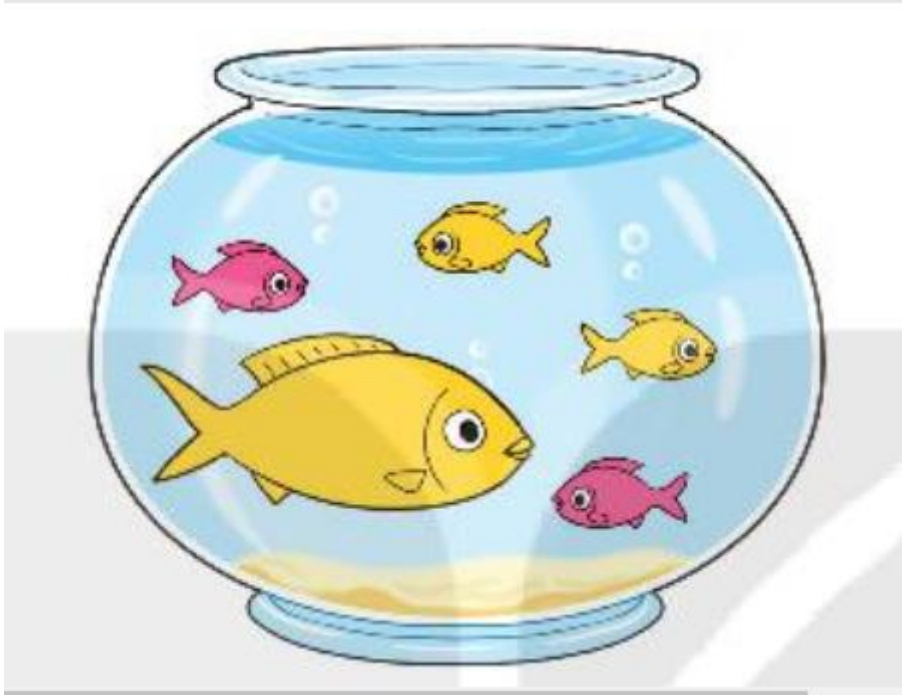

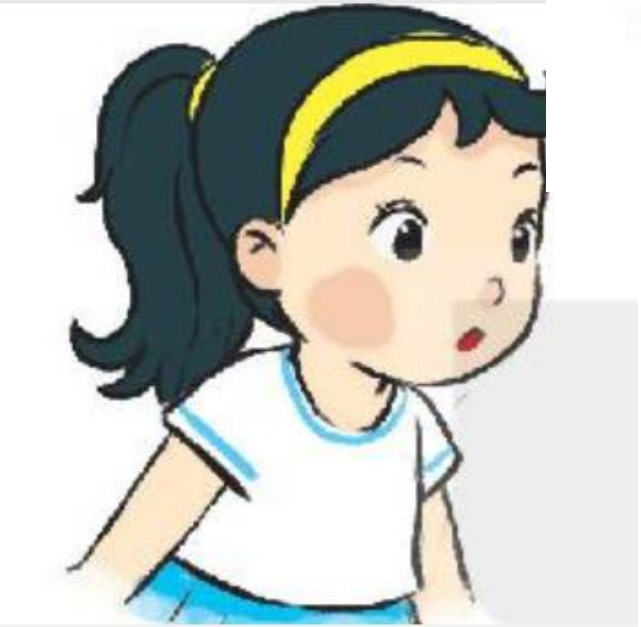

Có 5 con cá
gồm 2 con cá màu hồng
và 3 con cá màu vàng.

5 gồm 2 và 3

5 gồm 3 và 2

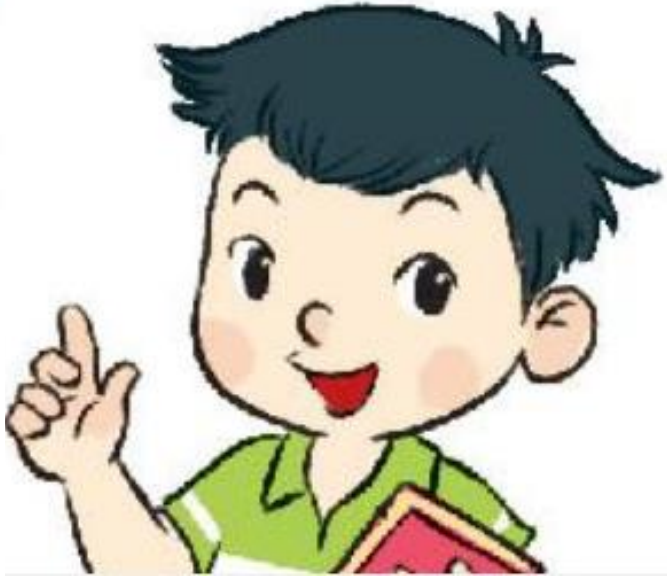

Có 5 con cá gồm 1 con cá to và 4 con cá nhỏ.

5 gồm 1 và 4

5 gồm 4 và 1

hoạt động

1 SỐ ?

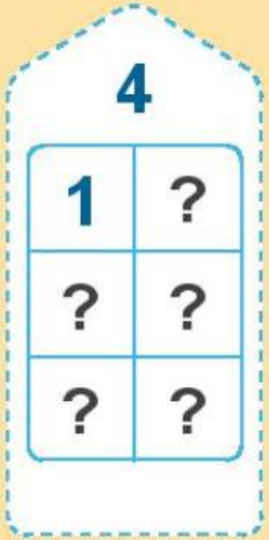

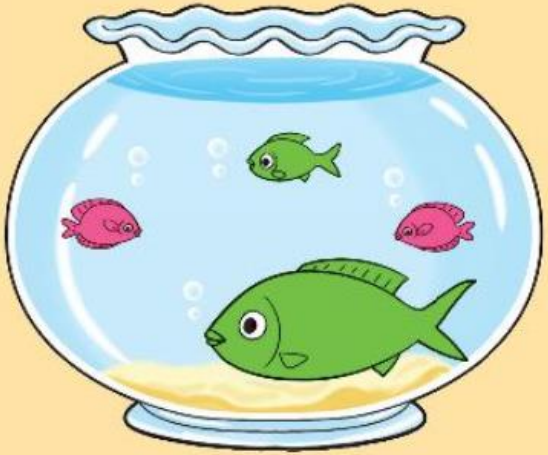

Đếm cá theo kích cỡ (to, nhỏ)

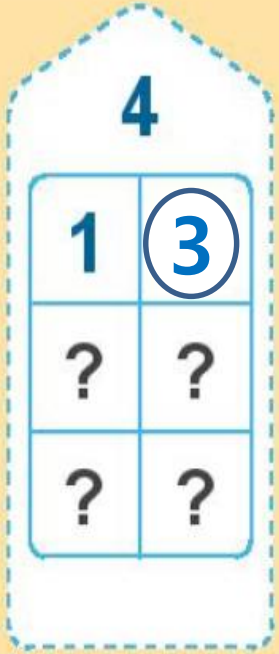

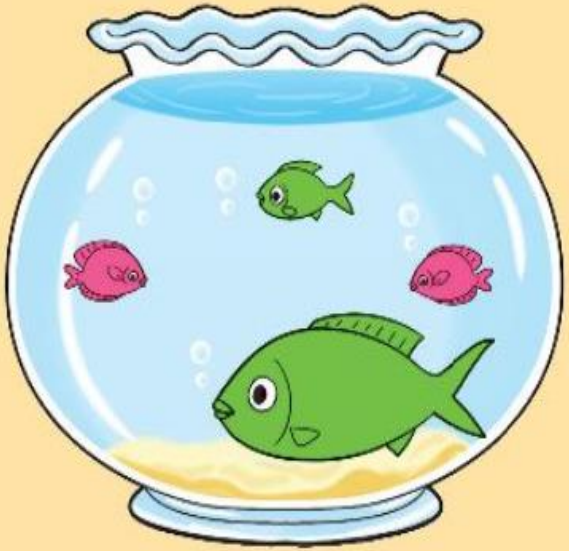

Đếm cá theo kích cỡ (to, nhỏ)

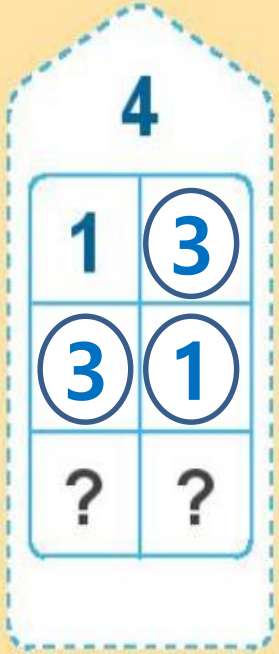

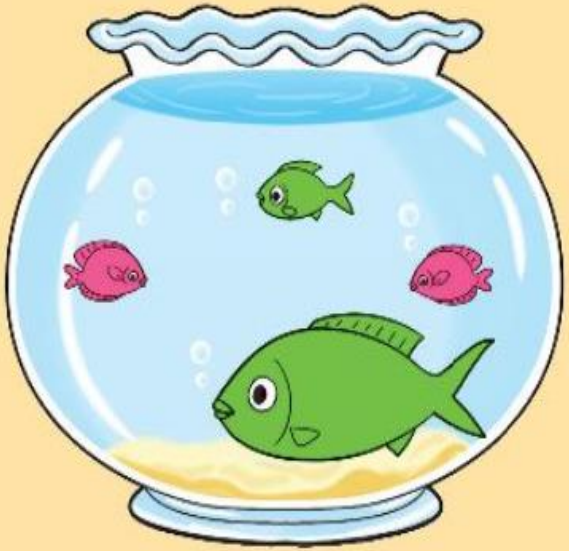

Đếm cá theo kích cỡ (to, nhỏ)

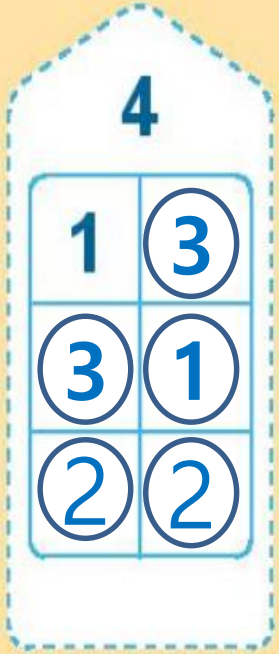

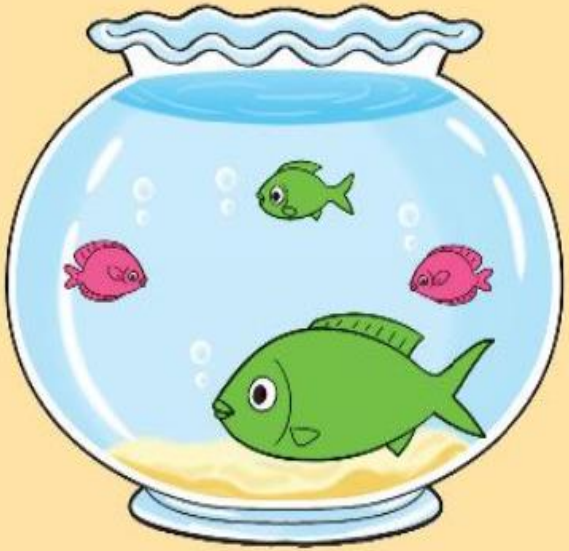

2 SỐ ?

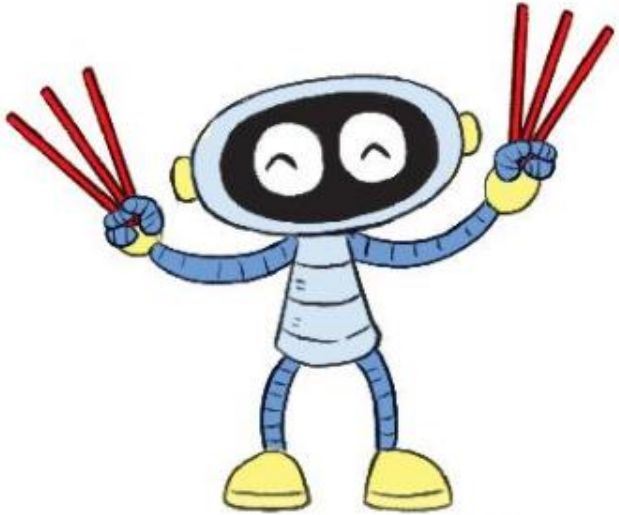

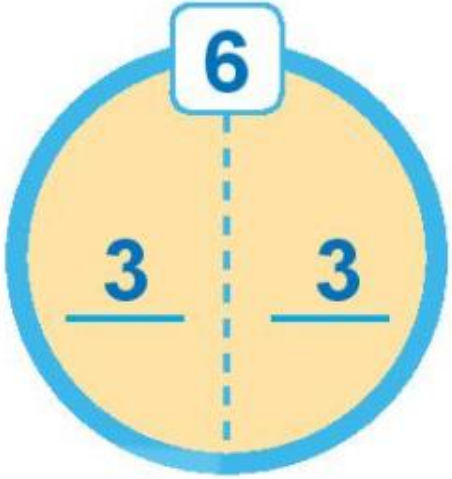

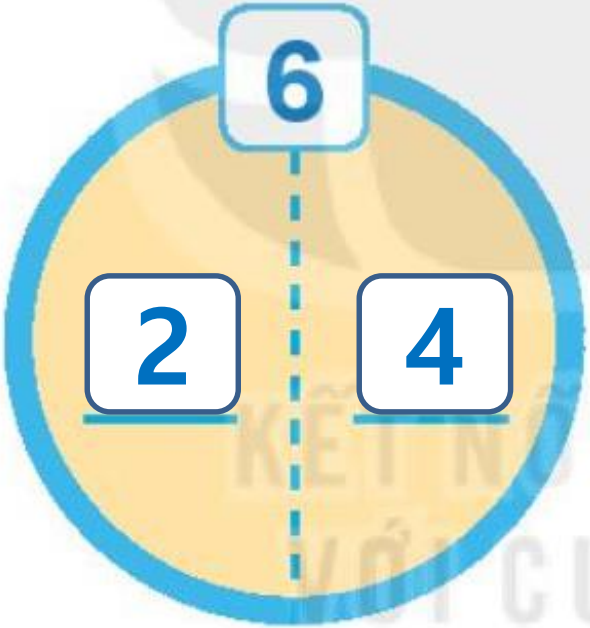

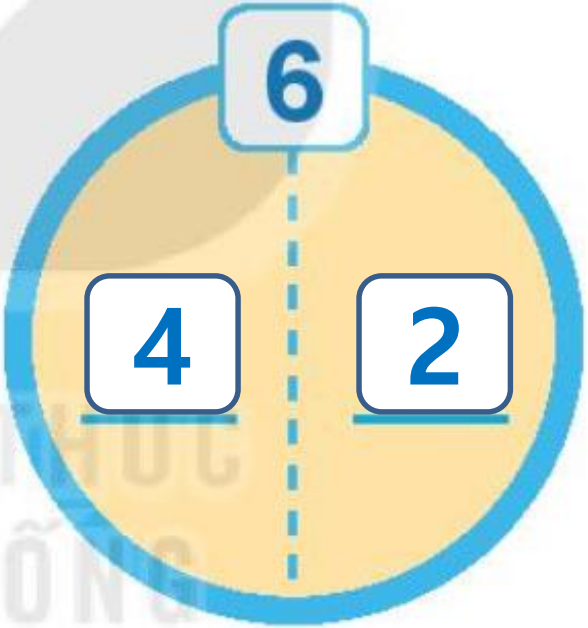

hoạt động

Lấy 6 que tính. Tách 6 que tính đó thành hai nhóm.
Tìm số que tính ở mỗi nhóm (theo mẫu).

KẾT NỐI TRI THỨC
VỚI CUỘC SỐNG

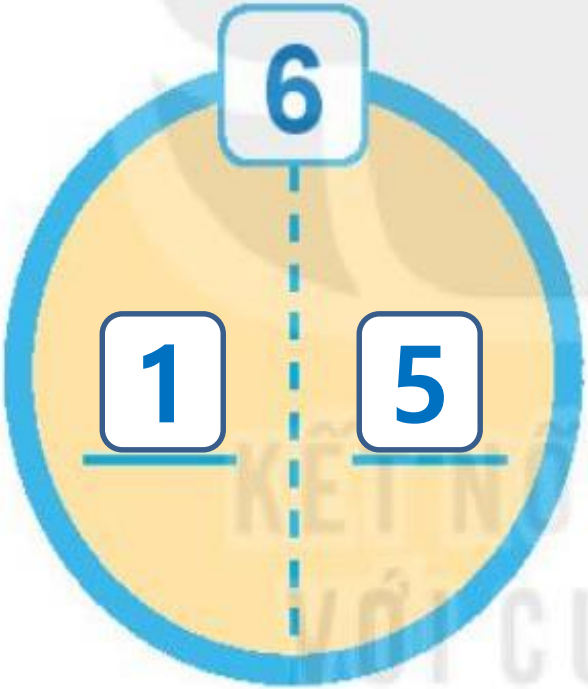

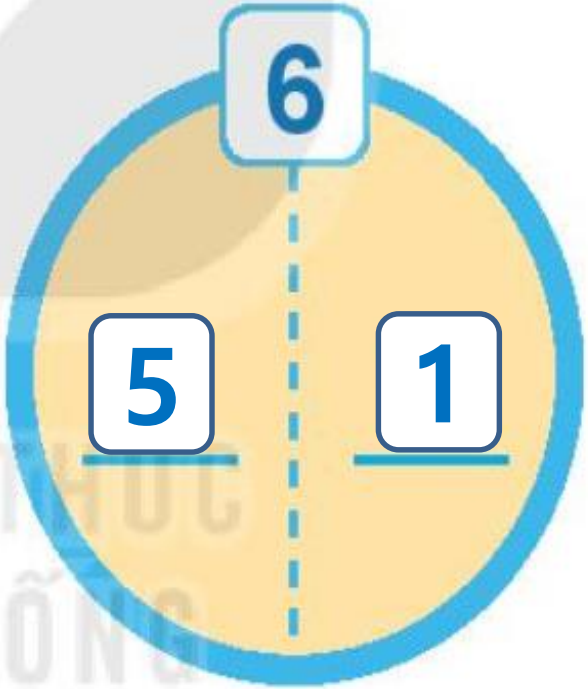

KẾT NỐI TRI THỨC
VỚI CUỘC SỐNG