

*Chào mừng các em
đến với tiết Toán*



**Bài 25: Điểm, đoạn thẳng,
đường thẳng, đường cong, ba
điểm thẳng hàng**



Tiết 1






Điểm, đoạn thẳng

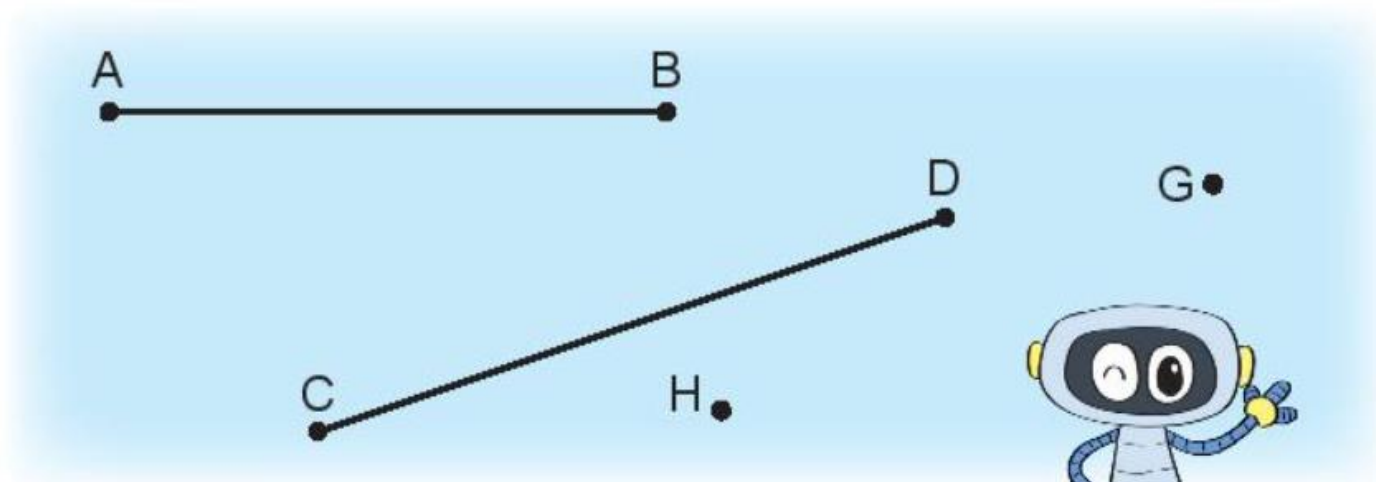
Đầu mỗi chiếc đinh là một điểm.
Dây treo cờ là một đoạn thẳng.



Trên bảng có ba điểm A, B và C. Nối điểm B với điểm C, ta có đoạn thẳng BC.



1

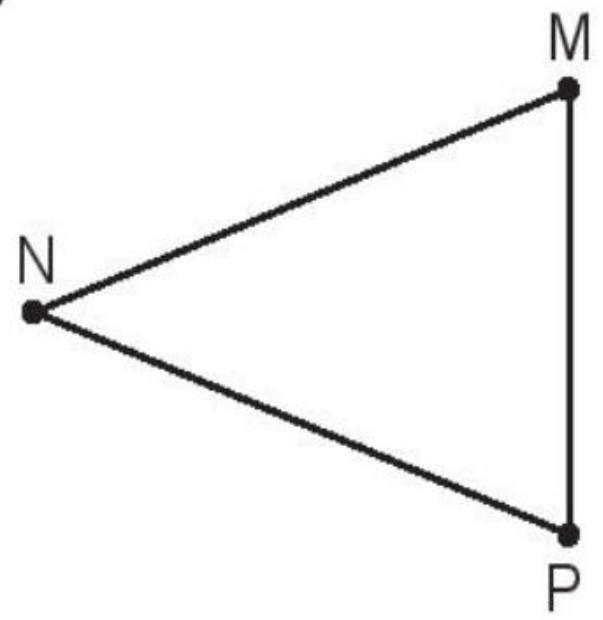


- Kẻ tên các điểm trong hình vẽ.
- Kẻ tên các đoạn thẳng trong hình vẽ.

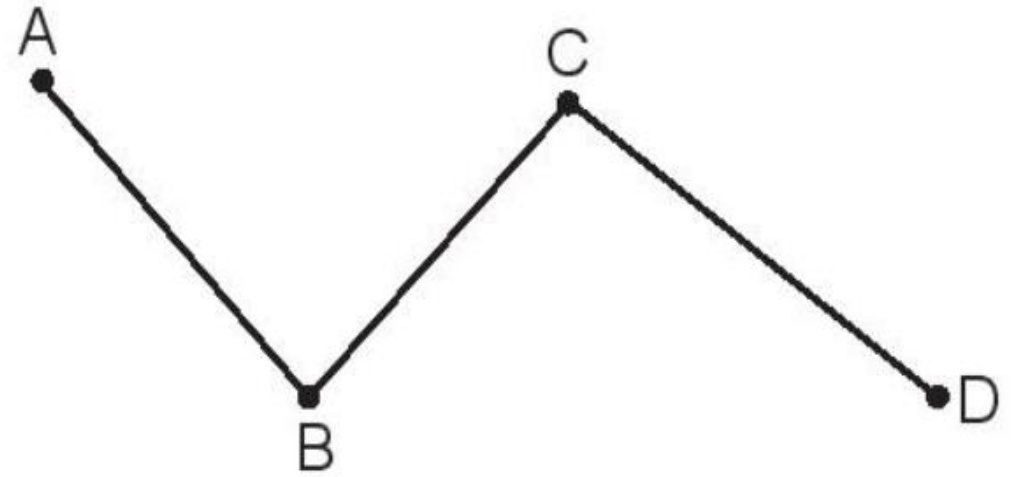
- Trên hình vẽ có 6 điểm: A, B, C, D, G, H
- Có các đoạn thẳng là: AB, CD

2 Kể tên các đoạn thẳng trong mỗi hình vẽ sau:

a)



b)

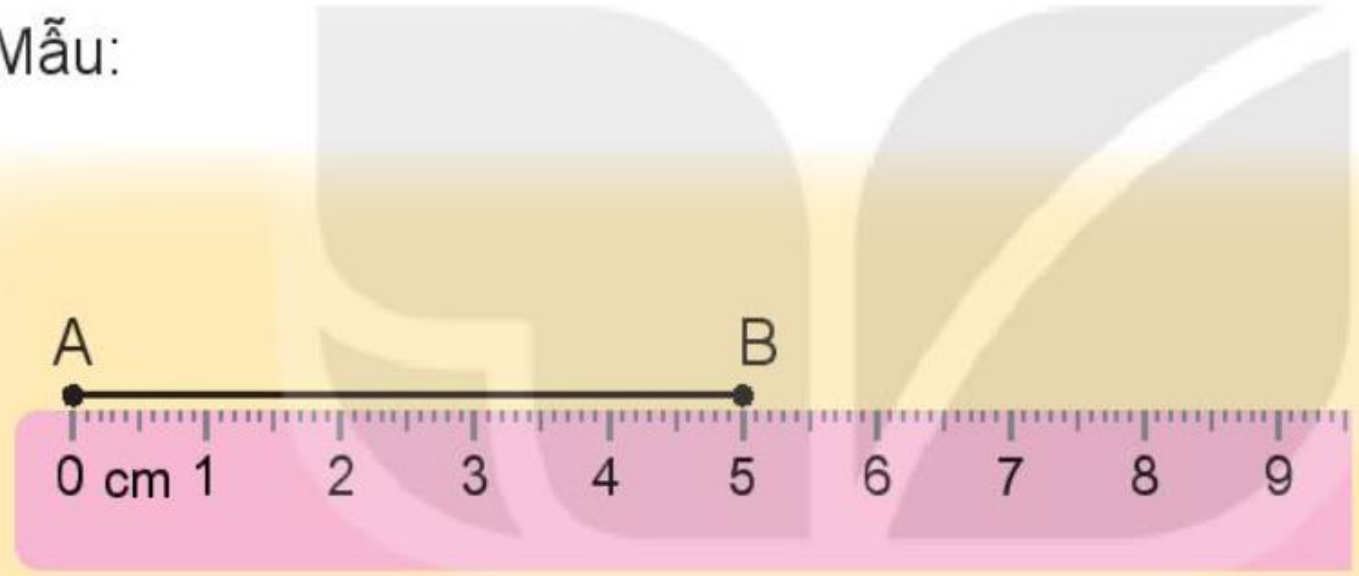


- a. Các đoạn thẳng trong hình a là: MN, MP và PN
- b. Các đoạn thẳng trong hình b là: AB, BC và CD

3 Số ?

Dùng thước đo độ dài đoạn thẳng (theo mẫu).

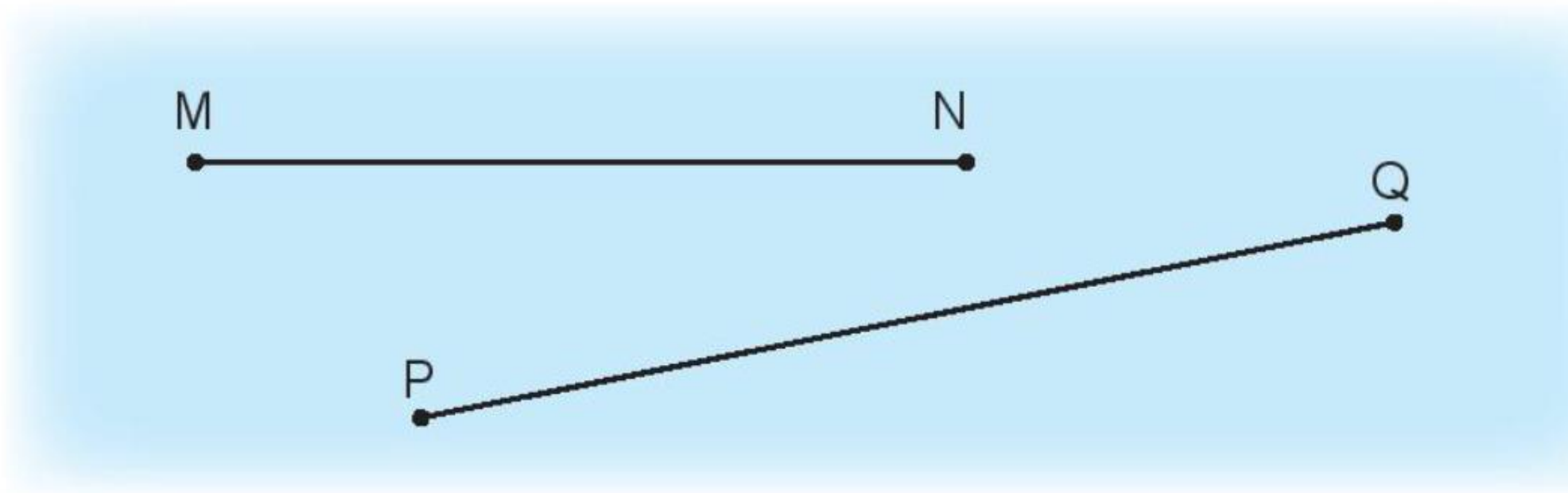
a) Mẫu:



Đoạn thẳng AB dài 5 cm.

KẾT NỐI TRI THỨC
VỚI CUỘC SỐNG

b)



Đoạn thẳng MN dài cm.

Đoạn thẳng PQ dài cm.

A decorative border featuring yellow sunflowers with brown centers and green leaves, connected by green vines with spiral curls. The border is positioned around the central text.

Tiết 2

Đường thẳng, đường cong, ba điểm thẳng hàng

Vạch kẻ đường có dạng đường thẳng.
Cầu vồng có dạng đường cong.




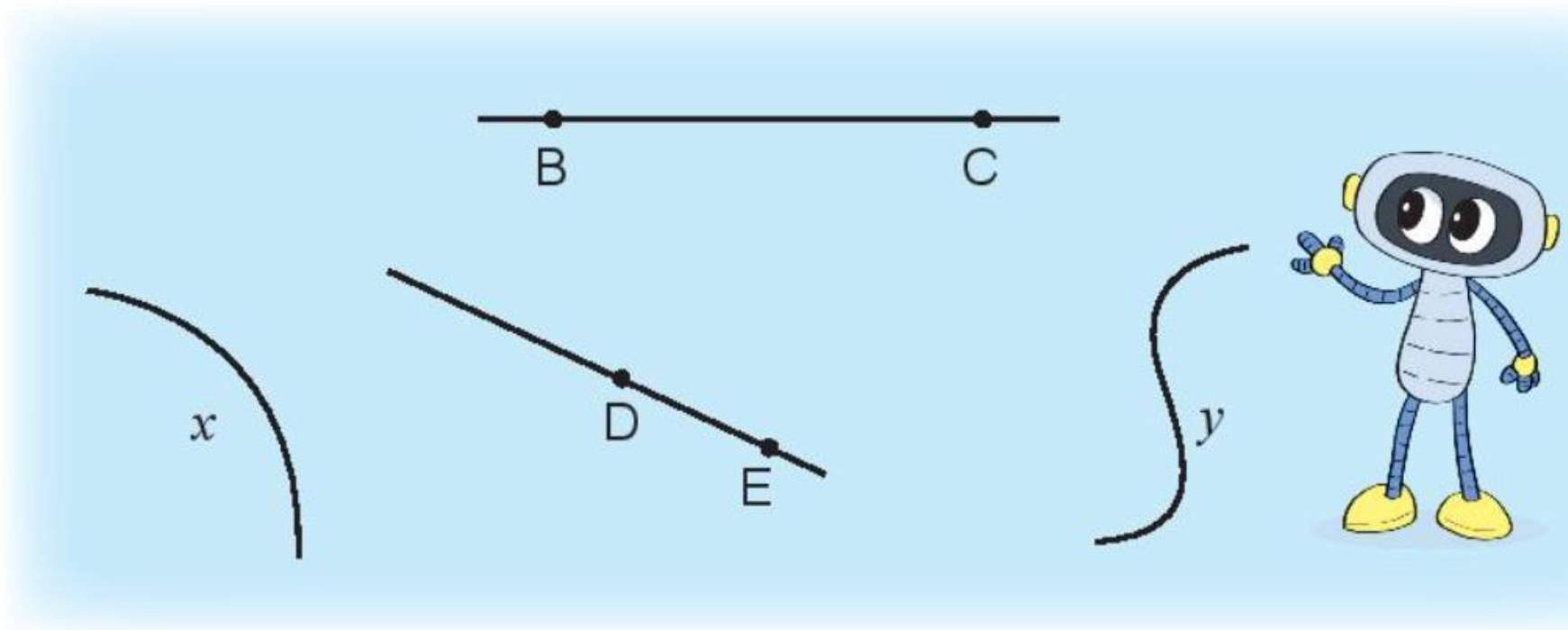
Đường thẳng AB

Ba điểm M, P, N thẳng hàng



Đường cong a

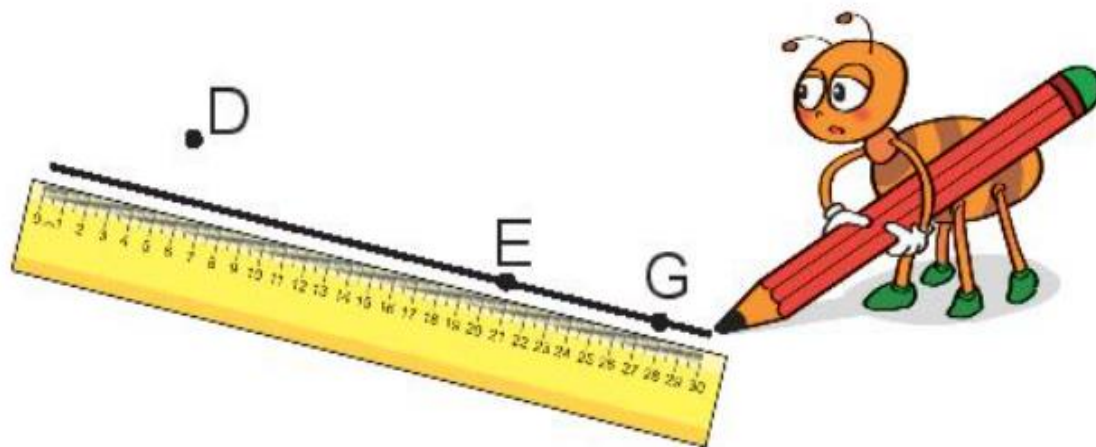
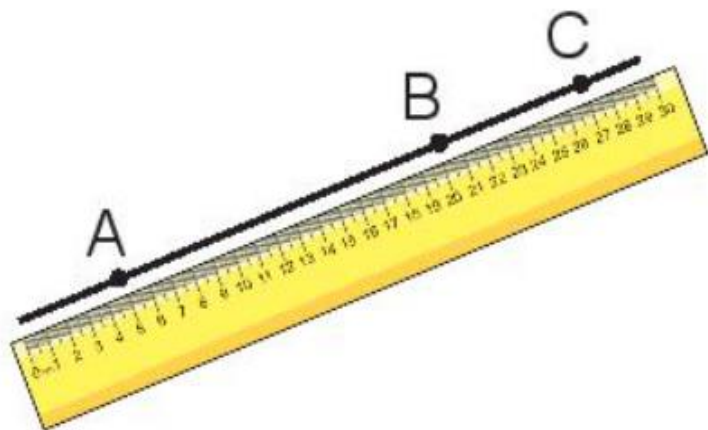




- Kể tên các đường thẳng trong hình vẽ.
- Kể tên các đường cong trong hình vẽ.

a. Các đường thẳng trong hình vẽ là: BC, DE
b. Các đường cong trong hình vẽ là: x

2 Đ, S ?

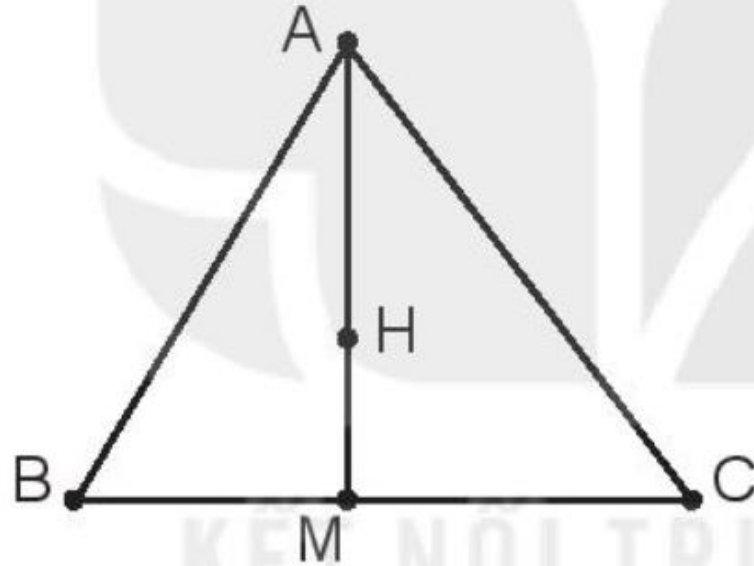


Trong hình vẽ trên:

a) Ba điểm A, B, C thẳng hàng. **Đ**


b) Ba điểm D, E, G thẳng hàng. **S**


3 Kể tên ba điểm thẳng hàng có trong hình vẽ.



Ba điểm thẳng hàng trong hình vẽ là:
(A, H, M); (B, M, C)

4 Tìm một đường thẳng, một đường cong và ba cây thẳng hàng có trong hình dưới đây.





Chúc các thầy cô mạnh khỏe

Chúc các con chăm ngoan