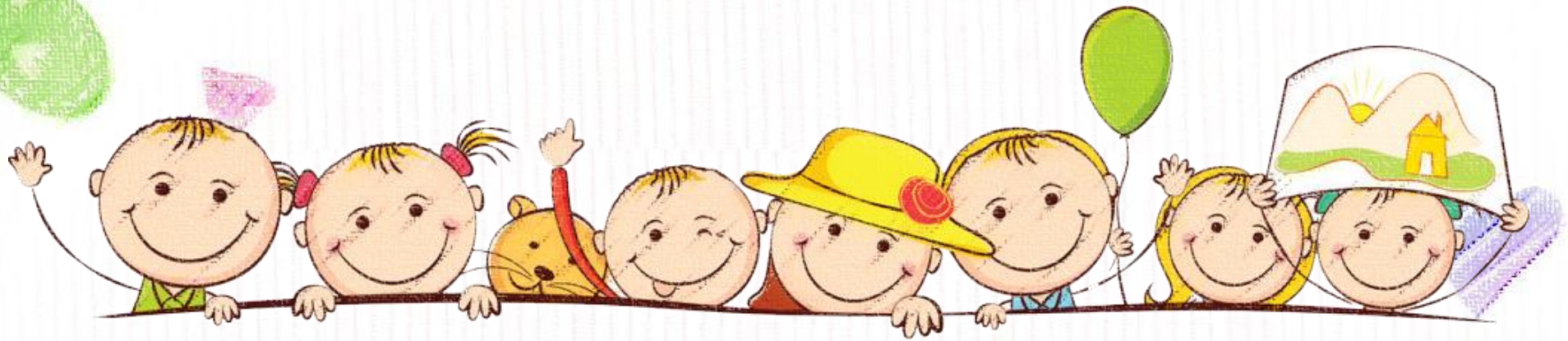

# Chào mừng các em đến với tiết Toán

# Khởi động

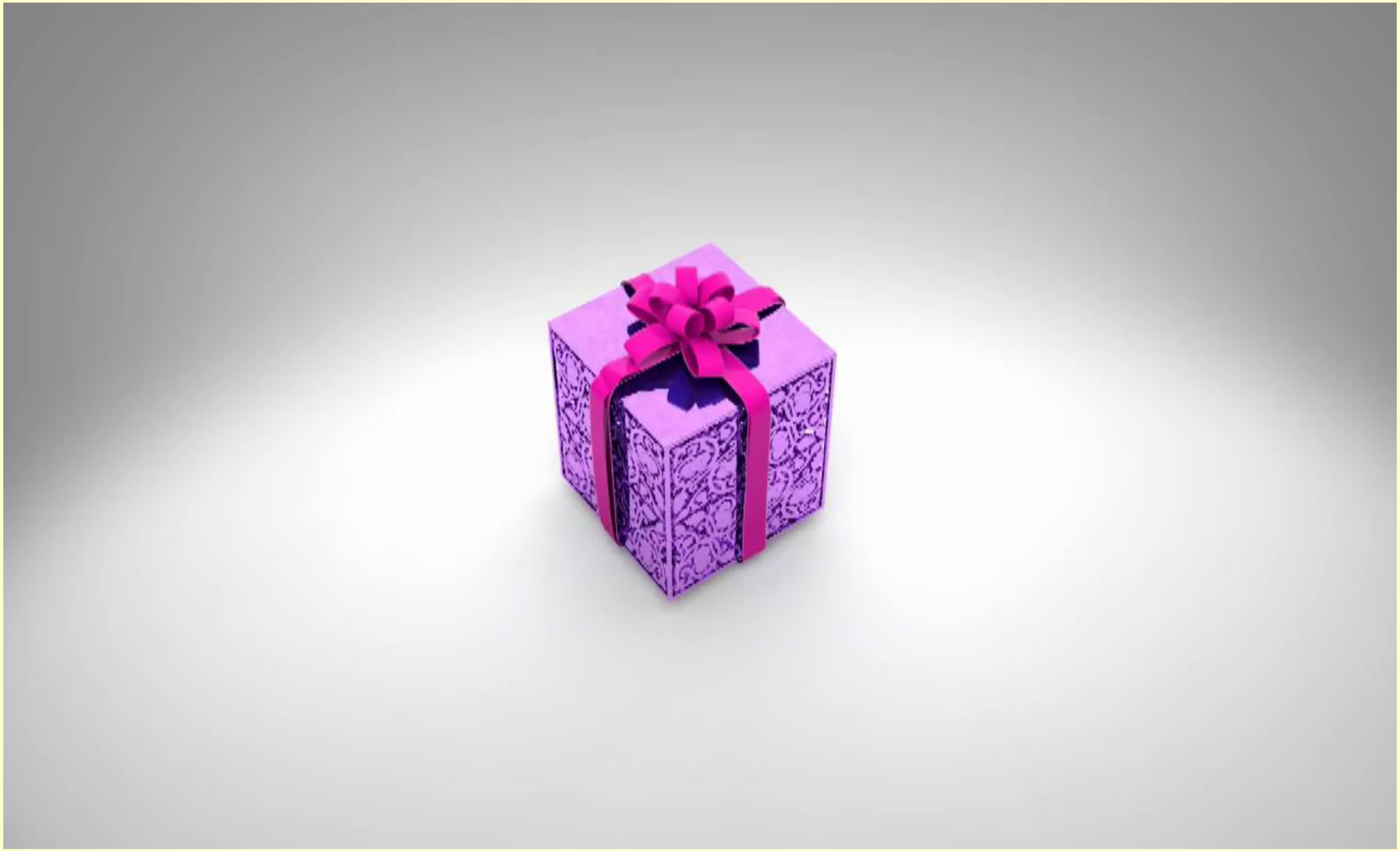

# Bài 33: Ôn tập phép cộng, phép trừ trong phạm vi 100

# Tiết 1

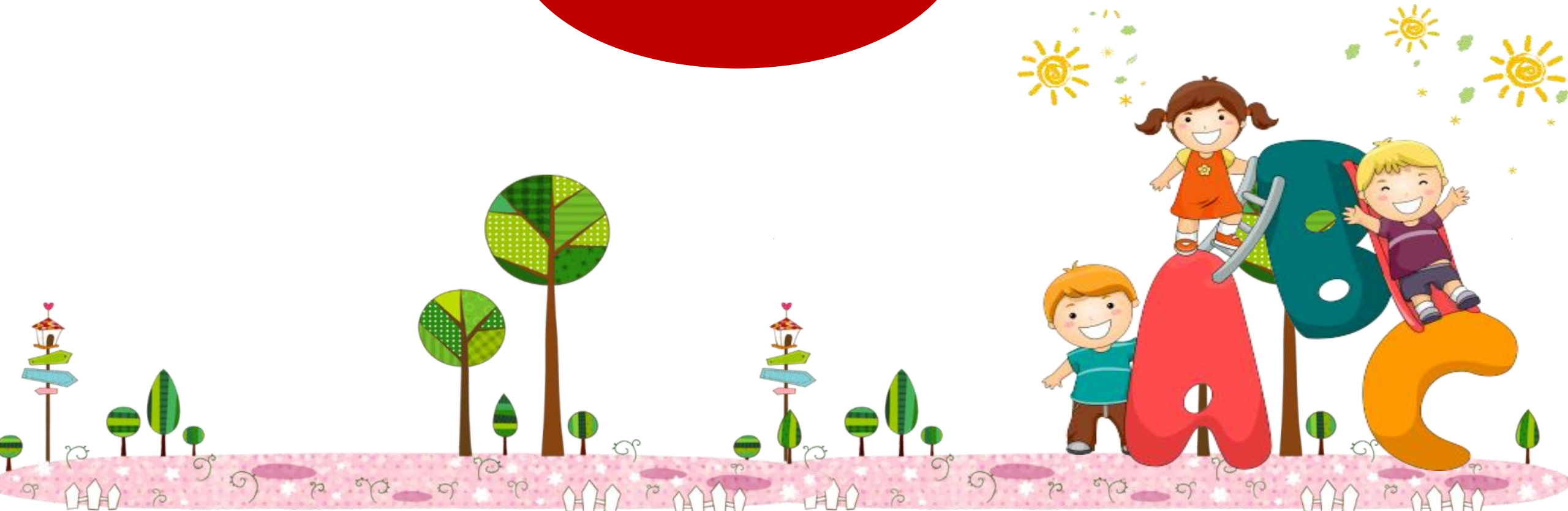

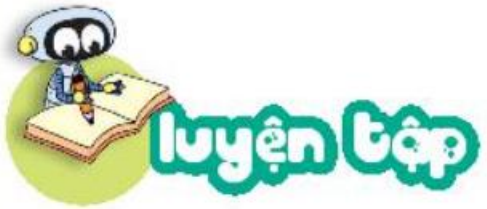


## 1. Tính nhẩm

| | | | |
|---|---|---|---|
| 7 + 7 | 9 + 6 | 8 + 4 | 5 + 7 |
| 6 + 9 | 4 + 8 | 14 – 5 | 15 – 6 |
| 12 – 4 | 11 – 7 | 15 – 9 | 13 – 8 |

7 + 7 = 14
6 + 9 = 15
12 - 4 = 8

9 + 6 = 15
4 + 8 = 12
11 - 7 = 4

8 + 4 = 12
14 - 5 = 9
15 - 9 = 6

5 + 7 = 12
15 - 6 = 9
13 - 8 = 5

**2**

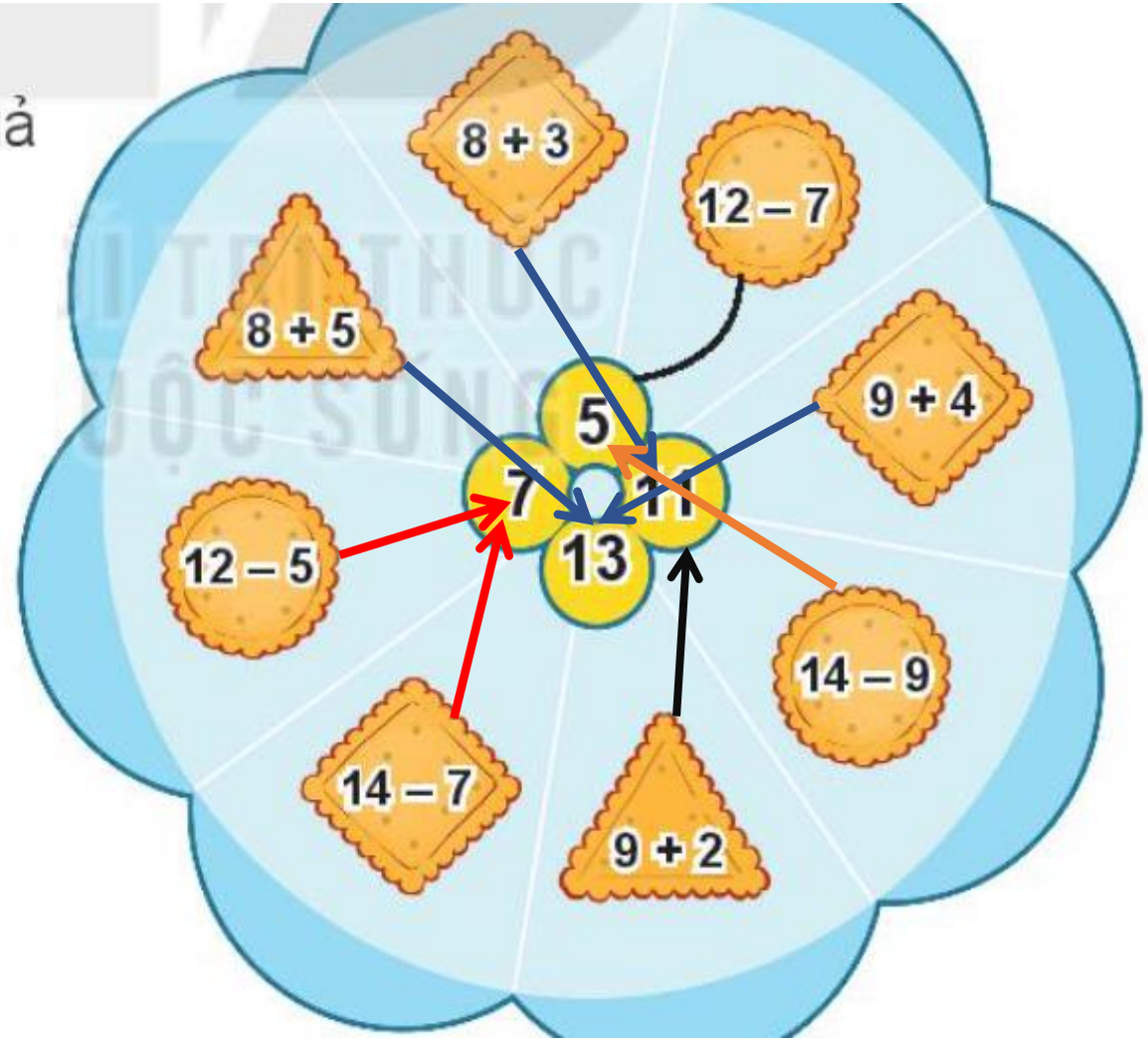

Mỗi số 7, 5, 11, 13 là kết quả của những phép tính nào?

**3** Số ?

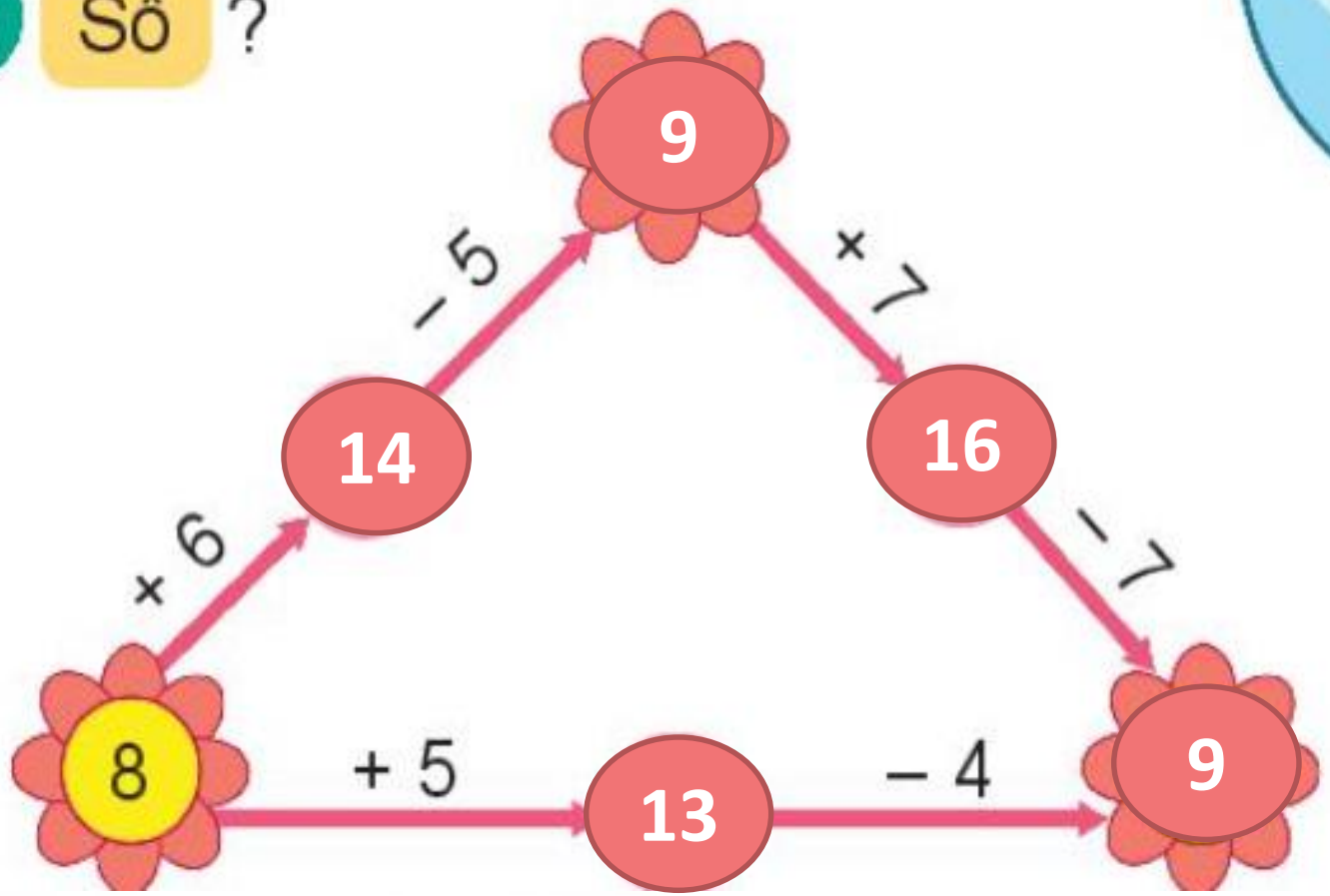


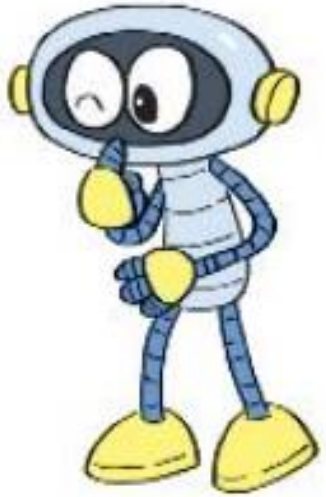

**4**

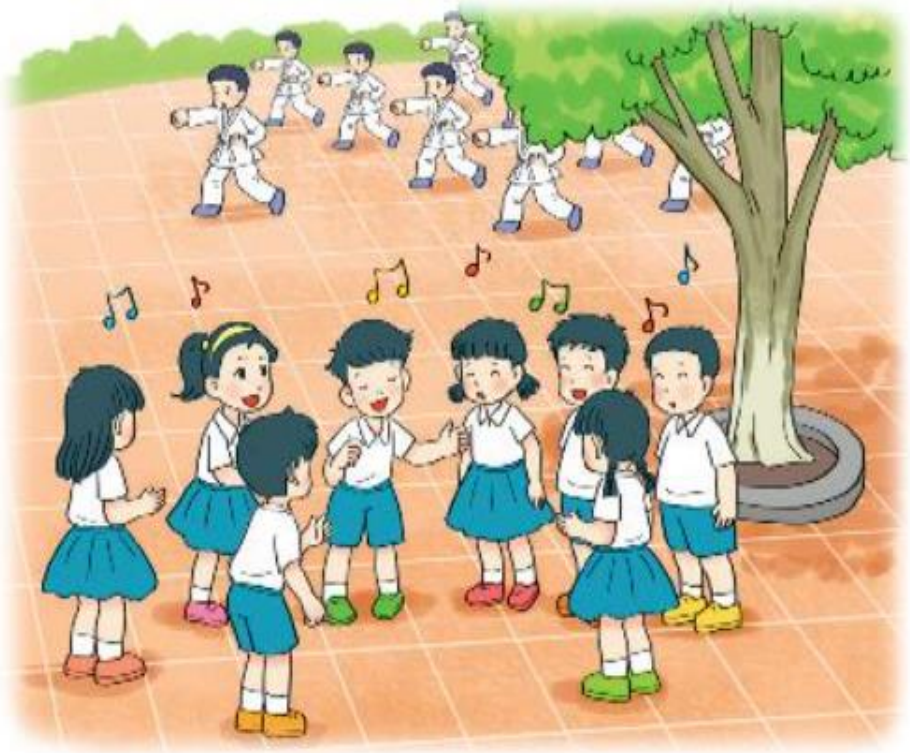

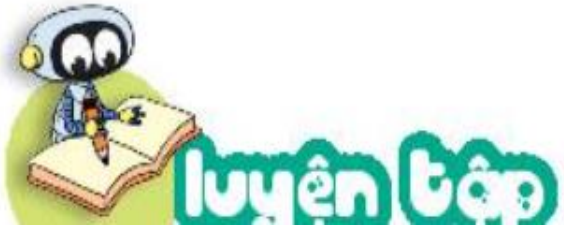

Lớp 2A có 8 bạn học hát. Số bạn học võ nhiều hơn số bạn học hát là 5 bạn. Hỏi lớp 2A có bao nhiêu bạn học võ?

Lớp 2A có số học sinh học võ là:

8 + 5 = 13 (bạn)

Đáp số 13 (bạn)

# Tiết 2

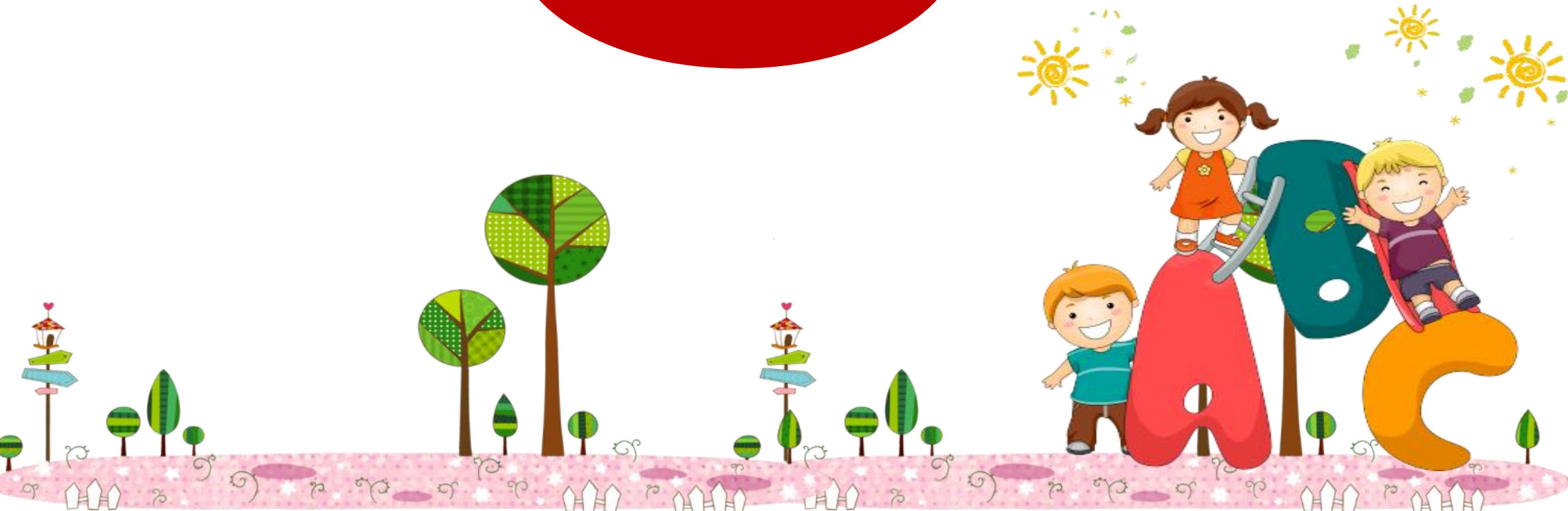

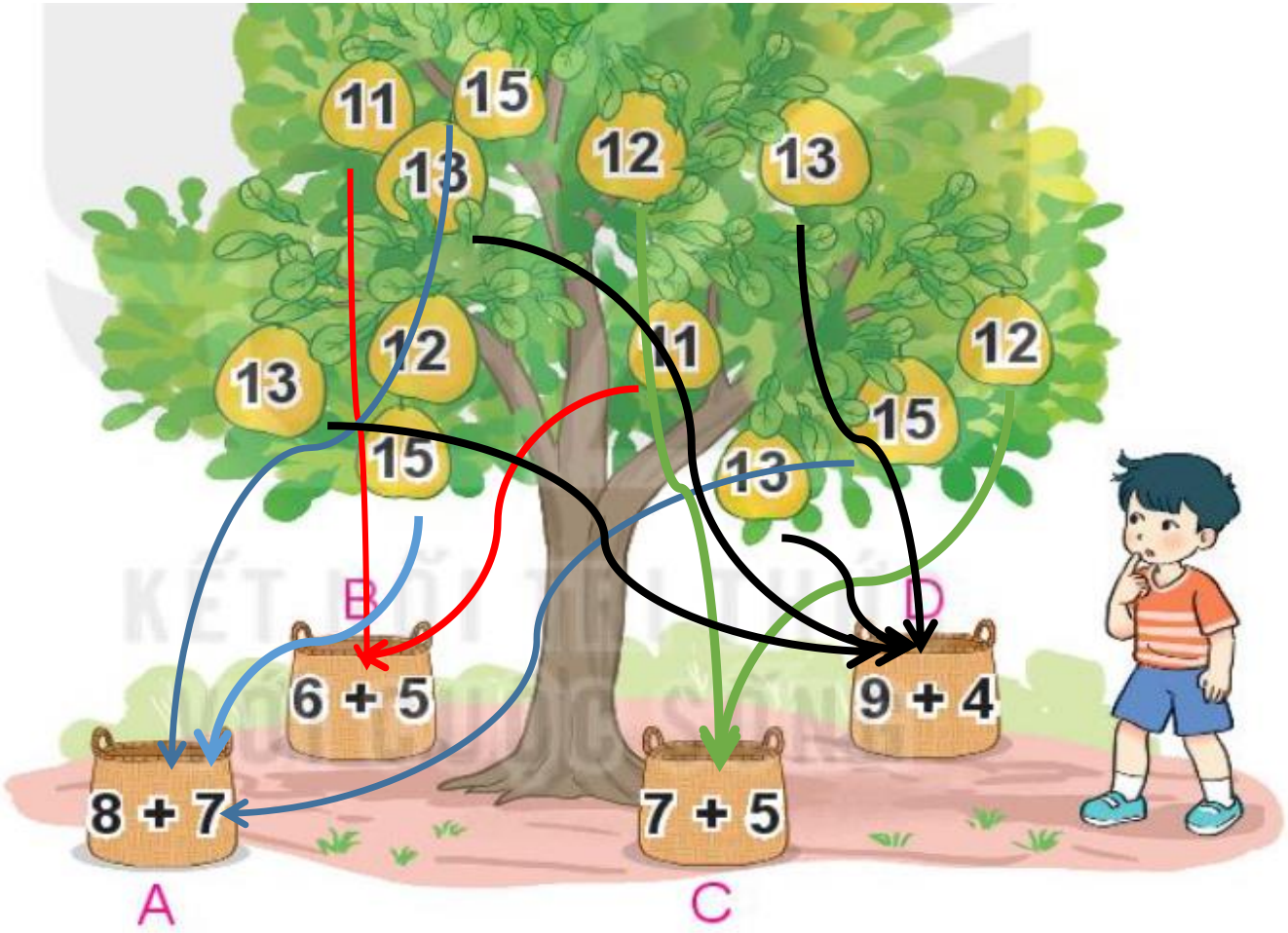

Số ?

| Sọt | A | B | C | D |
|---|---|---|---|---|
| Số quả bưởi | 3 | 2 | 2 | 4 |

**2** >; <; = ?

a) 5 + 7 = 12 6 + 7 > 12 4 + 7 < 12

b) 8 + 3 = 3 + 8 6 + 5 < 6 + 6

**3** Lấy hai trong ba túi gạo nào đặt lên đĩa bên phải để cân thăng bằng?

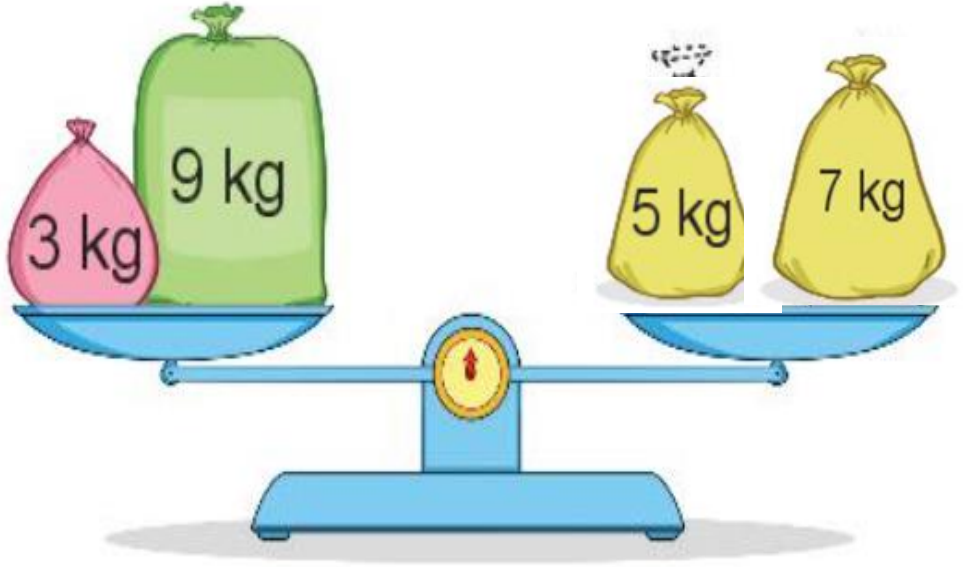


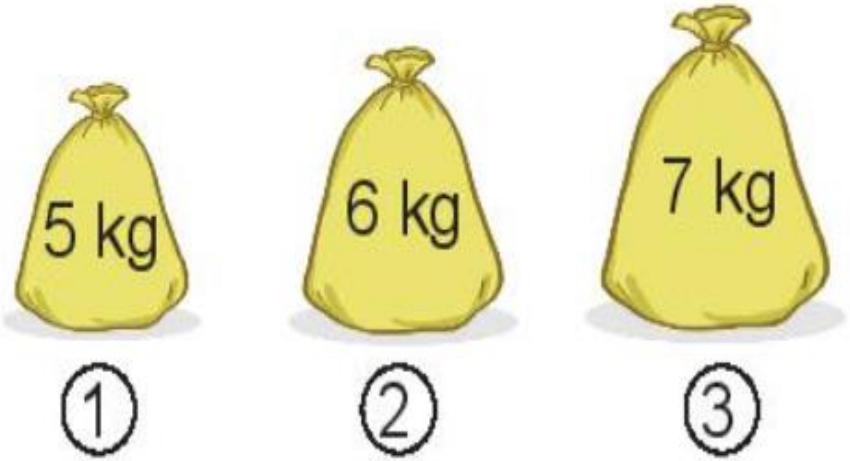

**4**

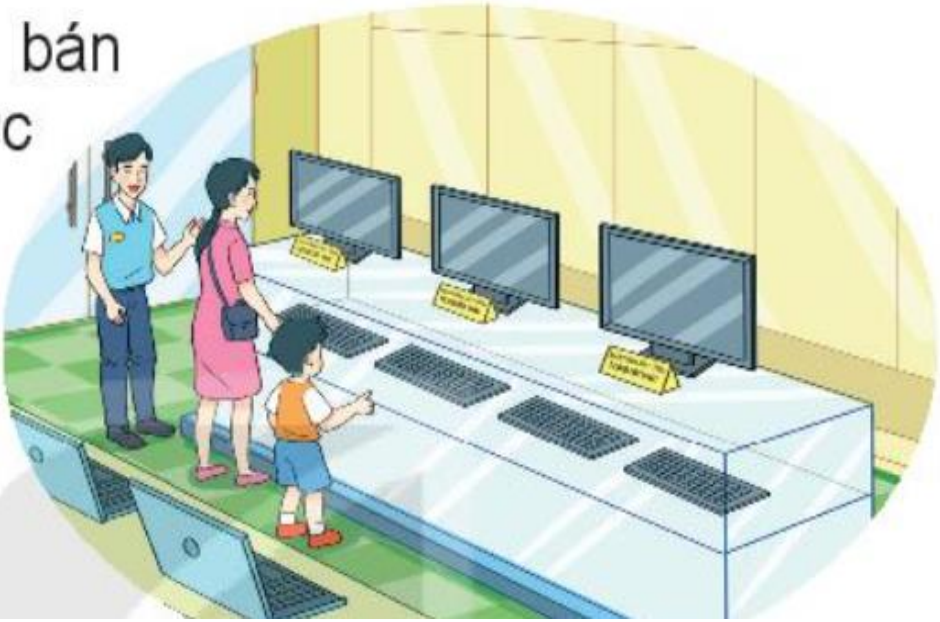

Một cửa hàng điện máy, buổi sáng bán được 11 máy tính, buổi chiều bán được ít hơn buổi sáng 3 máy tính. Hỏi buổi chiều cửa hàng bán được bao nhiêu máy tính?

Buổi chiều cửa hàng bán được số máy tính là:

11 - 3 = 8 (máy)

Đáp số: 8 máy

Chúc các thầy cô mạnh khoẻ

Chúc các con chăm ngoan